Šifra kandidata:
A jelölt kódszáma:

Državni izpitni center

SPOMLADANSKI ROK
TAVASZI IDŐSZAK

M 0 6 1 4 0 1 1 1 M

MATEMATIKA

Izpitna pola 1
1. feladatlap
Osnovna raven
Alapszint

Četrtek, 1. junij 2006 / 120 minut
2006. június 1., csütörtök / 120 perc

Dovoljeno dodatno gradivo in pripomočki:
kandidat prinese s seboj nalivno pero ali kemični svinčnik, svinčnik, radirko,
žepni računalnik brez grafičnega zaslona in brez možnosti simboličnega računanja,
šestilo in 2 trikotnika, lahko tudi ravnilo.
Kandidat dobi dva ocenjevalna obrazca in dva konceptna lista.

Engedélyezett segédeszközök: a jelölt töltőtollat vagy golyóstollat, ceruzát,
radírt, csak műveleteket végző zsebszámológépet, körzőt és 2
háromszögvonalzót vagy vonalzót hoz magával.
A jelöt két értékelőlapot és két vázlatlapot is kap.

SPLOŠNA MATURA
ÁLTALÁNOS ÉRETTSÉGI VIZSGA

Navodila kandidatu so na naslednji strani.
A jelöltnek szóló útmutató a következő oldalon olvasható.

Ta pola ima 20 strani, od tega 3 prazne.
A feladatlap terjedelme 20 oldal, ebből 3 üres.

© RIC 2006

NAVODILA KANDIDATU

Pazljivo preberite ta navodila. Ne izpuščajte ničesar!

Ne obračajte strani in ne začenjajte reševati nalog, dokler Vam nadzorni učitelj tega ne dovoli.

Prilepite kodo oziroma vpišite svojo šifro (v okvirček desno zgoraj na prvi strani in na ocenjevalna obrazca).

V tej izpitni poli je 12 nalog, rešujete vse, in sicer na strani, kjer je besedilo naloge. **Ocenjevalci ne bodo pregledovali konceptnih listov.**

Pišite z nalivnim peresom ali s kemičnim svinčnikom. **Če se zmotite, napisano prečrtajte**. Grafe funkcij rišite s svinčnikom. Pazite, da bo Vaš izdelek pregleden in čitljiv. Pri reševanju nalog mora biti jasno in korektno predstavljena pot do rezultata z vmesnimi računi in sklepi.

Na strani 4 in 5 je standardna zbirka zahtevnejših formul, ki jih ni treba znati na pamet. Morda si boste s katero med njimi pomagali.

Rešitev v izpitni poli ni dovoljeno zapisovati z navadnim svinčnikom. Če ste nalogo reševali na več načinov, nedvoumno označite, katero rešitev naj ocenjevalec točkuje.

Vsako nalogo skrbno preberite. Rešujte premišljeno. Zaupajte vase in v svoje sposobnosti.

Število točk, ki jih lahko dosežete je 80.

Želimo vam veliko uspeha.

ÚTMUTATÓ A JELÖLTNEK

Figyelmesen olvassa el ezt az útmutatót! Semmit se hagyjon ki!

Ne lapozzon, és ne kezdjen a feladatok megoldásába, amíg ezt a felügyelő tanár nem engedélyezi!

Ragassza vagy írja be kódszámát (a feladatlap első oldalának jobb felső sarkában levő keretbe és az értékelőlapokra)!

Ez a feladatlap 12 feladatot tartalmaz. Mindegyiket oldja meg, éspedig azon az oldalon, ahol a feladat található! ***Az értékelők a vázlatlapokat nem nézik át!***

Töltőtollal vagy golyóstollal írjon! ***A rossz válaszait húzza át!*** *A függvénygrafikonokat ceruzával rajzolja be! Ügyeljen arra, hogy munkája áttekinthető és olvasható legyen! A feladat megoldásának világosan és korrekten kell mutatnia az eredményhez vezető utat, a köztes számításokkal és következtetésekkel együtt!*

A 4. és 5. oldalon található azoknak a képleteknek a standard gyűjteménye, amelyeket nem kell fejből tudnia, de amelyeknek egy része talán segítségére lesz a feladatok megoldásában.

A feladatlapra nem szabad ceruzával írni a megoldásokat!. Ha a feladatot többféleképpen oldotta meg, egyértelműen jelölje, melyik megoldást értékeljék!

Figyelmesen olvassa el mindegyik feladatot, majd megfontoltan oldja meg őket! Bízzon önmagában és képességeiben!

Összesen 80 pont érhető el.

Eredményes munkát kívánunk!

Scientia Est Potentia Scientia Est Potentia Scientia Est Potentia

Formule

- $a^{2n+1}+b^{2n+1}=(a+b)\left(a^{2n}-a^{2n-1}b+a^{2n-2}b^2-\ldots+a^2b^{2n-2}-ab^{2n-1}+b^{2n}\right)$
- Evklidov in višinski izrek v pravokotnem trikotniku: $a^2=ca_1$, $b^2=cb_1$, $v_c^2=a_1b_1$
- Polmera trikotniku očrtanega in včrtanega kroga: $R=\frac{abc}{4S}$, $r=\frac{S}{s}$, $s=\frac{a+b+c}{2}$
- Kotne funkcije polovičnih kotov:
  $\sin\frac{x}{2}=\pm\sqrt{\frac{1-\cos x}{2}}$; $\cos\frac{x}{2}=\pm\sqrt{\frac{1+\cos x}{2}}$; $\operatorname{tg}\frac{x}{2}=\frac{\sin x}{1+\cos x}$
- Kotne funkcije trojnih kotov:
  $\sin 3x=3\sin x-4\sin^3 x$, $\cos 3x=4\cos^3 x-3\cos x$
- Adicijski izrek:
  $\sin(x+y)=\sin x\cos y+\cos x\sin y$
  $\cos(x+y)=\cos x\cos y-\sin x\sin y$
  $\operatorname{tg}(x+y)=\frac{\operatorname{tg}x+\operatorname{tg}y}{1-\operatorname{tg}x\operatorname{tg}y}$
- Faktorizacija:
  $\sin x+\sin y=2\sin\frac{x+y}{2}\cos\frac{x-y}{2}$, $\sin x-\sin y=2\cos\frac{x+y}{2}\sin\frac{x-y}{2}$
  $\cos x+\cos y=2\cos\frac{x+y}{2}\cos\frac{x-y}{2}$, $\cos x-\cos y=-2\sin\frac{x+y}{2}\sin\frac{x-y}{2}$
  $\operatorname{tg}x\pm\operatorname{tg}y=\frac{\sin(x\pm y)}{\cos x\cos y}$, $\operatorname{ctg}x\pm\operatorname{ctg}y=\frac{\sin(y\pm x)}{\sin x\sin y}$
- Razčlenitev produkta kotnih funkcij:
  $\sin x\sin y=-\frac{1}{2}[\cos(x+y)-\cos(x-y)]$
  $\cos x\cos y=\frac{1}{2}[\cos(x+y)+\cos(x-y)]$
  $\sin x\cos y=\frac{1}{2}[\sin(x+y)+\sin(x-y)]$
- Razdalja točke $T_0(x_0,y_0)$ od premice $ax+by-c=0$:
  $d(T_0,p)=\left|\frac{ax_0+by_0-c}{\sqrt{a^2+b^2}}\right|$
- Ploščina trikotnika z oglišči $A(x_1,y_1)$, $B(x_2,y_2)$, $C(x_3,y_3)$:
  $S=\frac{1}{2}\left|(x_2-x_1)(y_3-y_1)-(x_3-x_1)(y_2-y_1)\right|$
- Elipsa: $e^2=a^2-b^2$, $\varepsilon=\frac{e}{a}$; $a>b$
- Hiperbola: $e^2=a^2+b^2$, $\varepsilon=\frac{e}{a}$, a je realna polos
- Parabola: $y^2=2px$, gorišče $G\left(\frac{p}{2},0\right)$
- Integrala:
  $\int\frac{\mathrm{d}x}{x^2+a^2}=\frac{1}{a}\operatorname{arctg}\frac{x}{a}+C$, $\int\frac{\mathrm{d}x}{\sqrt{a^2-x^2}}=\arcsin\frac{x}{a}+C$

Képletek

- $a^{2n+1}+b^{2n+1}=(a+b)\left(a^{2n}-a^{2n-1}b+a^{2n-2}b^2-\ldots+a^2b^{2n-2}-ab^{2n-1}+b^{2n}\right)$
- *A derékszögű háromszög magasságtétele és befogótétele:* $a^2=ca_1$, $b^2=cb_1$, $v_c^2=a_1b_1$
- *A háromszög köré írt kör és a háromszögbe írt kör sugara:* $R=\frac{abc}{4S}$, $r=\frac{S}{s}$, $s=\frac{a+b+c}{2}$
- *A félszögek szögfüggvényei:*

  $\sin\frac{x}{2}=\pm\sqrt{\frac{1-\cos x}{2}}$; $\cos\frac{x}{2}=\pm\sqrt{\frac{1+\cos x}{2}}$; $\operatorname{tg}\frac{x}{2}=\frac{\sin x}{1+\cos x}$
- *A szög háromszorosának szögfüggvényei:*

  $\sin 3x=3\sin x-4\sin^3 x$, $\cos 3x=4\cos^3 x-3\cos x$
- *Addíciós tételek:*

  $\sin(x+y)=\sin x\cos y+\cos x\sin y$

  $\cos(x+y)=\cos x\cos y-\sin x\sin y$

  $\operatorname{tg}(x+y)=\frac{\operatorname{tg}x+\operatorname{tg}y}{1-\operatorname{tg}x\operatorname{tg}y}$
- *Tényezőkre bontás:*

  $\sin x+\sin y=2\sin\frac{x+y}{2}\cos\frac{x-y}{2}$, $\sin x-\sin y=2\cos\frac{x+y}{2}\sin\frac{x-y}{2}$

  $\cos x+\cos y=2\cos\frac{x+y}{2}\cos\frac{x-y}{2}$, $\cos x-\cos y=-2\sin\frac{x+y}{2}\sin\frac{x-y}{2}$

  $\operatorname{tg}x\pm\operatorname{tg}y=\frac{\sin(x\pm y)}{\cos x\cos y}$, $\operatorname{ctg}x\pm\operatorname{ctg}y=\frac{\sin(y\pm x)}{\sin x\sin y}$
- *A szögfüggvények szorzatának felbontása:*

  $\sin x\sin y=-\frac{1}{2}\left[\cos(x+y)-\cos(x-y)\right]$;

  $\cos x\cos y=\frac{1}{2}\left[\cos(x+y)+\cos(x-y)\right]$;

  $\sin x\cos y=\frac{1}{2}\left[\sin(x+y)+\sin(x-y)\right]$
- *A* $T_0\left(x_0,y_0\right)$ *pont távolsága az* $ax+by-c=0$ *egyenestől:*

  $d\left(T_0,p\right)=\left|\frac{ax_0+by_0-c}{\sqrt{a^2+b^2}}\right|$
- *Az* $A\left(x_1,y_1\right)$, $B\left(x_2,y_2\right)$, $C\left(x_3,y_3\right)$ *csúcsú háromszög területe:*

  $S=\frac{1}{2}\left|\left(x_2-x_1\right)\left(y_3-y_1\right)-\left(x_3-x_1\right)\left(y_2-y_1\right)\right|$
- *Ellipszis:* $e^2=a^2-b^2$, $\varepsilon=\frac{e}{a}$; $a>b$
- *Hiperbola:* $e^2=a^2+b^2$, $\varepsilon=\frac{e}{a}$, *az a valós féltengely*
- *Parabola:* $y^2=2px$, *fókuszpont* $G\left(\frac{p}{2},0\right)$
- *Integrálok:*

  $\int\frac{\mathrm{d}x}{x^2+a^2}=\frac{1}{a}\operatorname{arctg}\frac{x}{a}+C$, $\int\frac{\mathrm{d}x}{\sqrt{a^2-x^2}}=\arcsin\frac{x}{a}+C$

01. Rešite enačbe:

Oldja meg a lenti eyenleteket!

a) $4^x = \frac{1}{2}$

b) $\log_4 x = \frac{1}{2}$

c) $\cos x = \frac{1}{2}$

(7 točk/pont)

02. V spodnjih treh vrsticah imamo zapisane člene treh aritmetičnih zaporedij. V prazne okvirčke zapišite manjkajoče člene teh zaporedij. Na koncu vsake vrstice zapišite diferenco d zaporedja te vrstice.

Az alábbi három sorba három számtani sorozat tagjait írtuk fel. Az üres négyzetekbe írja be a sorozatok hiányzó tagjait! Minden sor végén írja fel ennek a sornak a d differenciáját!

(7 točk/pont)

$$2,\quad 5,\quad 8,\quad 11,\quad \square\quad \ldots\qquad d = \square$$

$$-5,\quad \square,\quad 3,\quad 7,\quad 11\quad \ldots\qquad d = \square$$

$$11,\quad \square,\quad 1,\quad \square,\quad -9\quad \ldots\qquad d = \square$$

03.

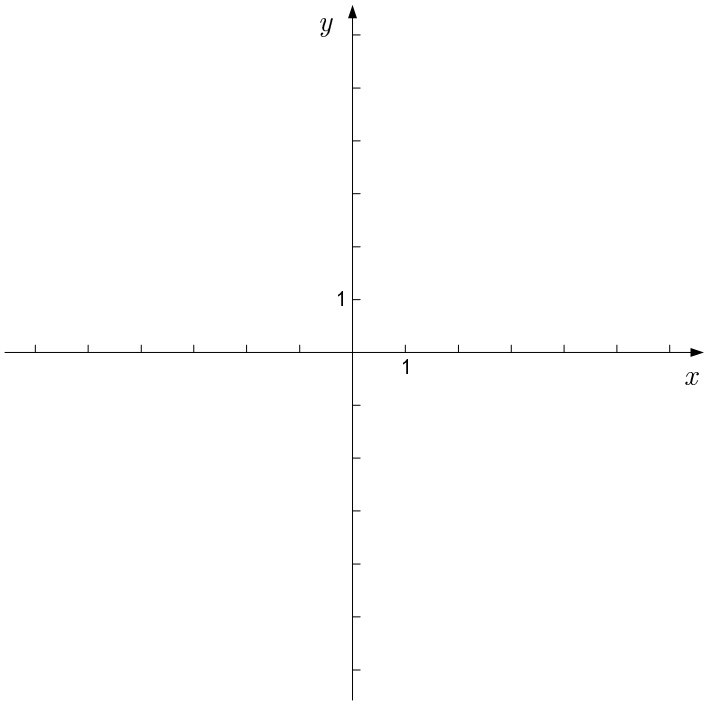

Narišite graf funkcije $f(x) = \dfrac{2x-1}{x+2}$. Zapišite ničlo, pol, vodoravno asimptoto in presečišče grafa z ordinatno osjo.

Rajzolja meg az $f(x) = \dfrac{2x-1}{x+2}$ *függvény grafikonját! Írja fel a gyökét, a pólusát, a vízszíntes aszimptotáját és a grafikon metszéspontját az ordinátatengellyel!*

(6 točk/pont)

04. Izračunajte določeni integral $\int_0^{\frac{\pi}{6}} (6\cos x + 1)\,\mathrm{d}x$. Zapišite točen rezultat.

Számítsa ki a $\int_0^{\frac{\pi}{6}} (6\cos x + 1)\,\mathrm{d}x$ *határozott integrált! Írja fel a pontos eredményt!*

(7 točk/pont)

05.

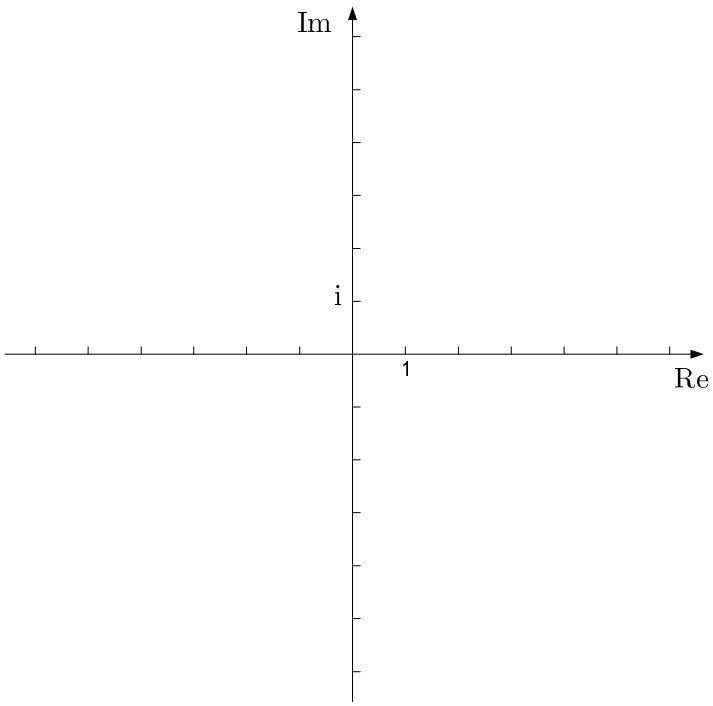

Narišite število $z = 10\mathrm{i}^{2006}\,(1-2\mathrm{i})^{-1}$ v kompleksni ravnini.

Ábrázolja a $z = 10\mathrm{i}^{2006}\,(1-2\mathrm{i})^{-1}$ *számot a komplex síkban!*

(8 točk/pont)

06. Zapišite enačbi tistih dveh tangent na graf funkcije $f(x) = x^3 - x$, ki sta vzporedni premici $2x - y - 3 = 0$.

Írja fel az $f(x) = x^3 - x$ függvény grafikonja azon két érintőjének az egyenleteit, amelyek párhuzamossak a $2x - y - 3 = 0$ egyenessel!

(8 točk/pont)

07. Marko je v cvetličarni za nakup 7 vrtnic in 3 orhidej plačal 4700 SIT . Sandi je v isti cvetličarni za nakup 3 vrtnic in 5 orhidej plačal 4800 SIT . Koliko stane ena vrtnica in koliko ena orhideja?

Marko a virágüzletben 7 szál rózsáért és 3 szál orchideáért 4700 tolárt fizetett. Szandi ugyanitt 3 szál rózsáért és 5 szál orchideáért 4800 tolárt adott ki. Mennyibe kerül egy szál rózsa, és mennyibe egy szál orchidea?

(5 točk/pont)

08.

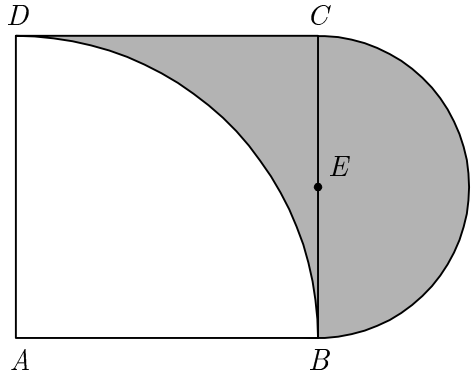

Stranica a kvadrata $ABCD$ meri 4 enote. Narisana sta dva krožna loka (glejte sliko). En krožni lok ima središče v točki A, drugi pa v razpolovišču E stranice BC. Izračunajte natančno ploščino osenčenega lika na sliki.

Az $ABCD$ négyzet a oldala 4 egységnyi. Két körív látható a lenti ábrán. Az egyik körívnek a középpontja az A pont, a másiké pedig a BC oldal E felezőpontja. Számítsa ki pontosan az ábrán levő besatírozott síkidom területét!

(6 točk/pont)

09. Črke imena HUBERT naključno razporedimo v ravno vrsto, vsako črko uporabimo natanko enkrat. Izračunajte verjetnost dogodkov:

A – sestavljena beseda se začne s črko T in
B – sestavili smo besedo TREBUH.

A HUBERT név betűjét tetszőlegesen elrendezzük egy egyenes sorba, mindegyik betűt pontosan egyszer használunk fel. Számítsa ki az alábbi események valószínűségét:

A – *az összeállított szó T betűvel kezdődik, és*
B – *összeállítottuk a TREBUH szót!*

(5 točk/pont)

10.

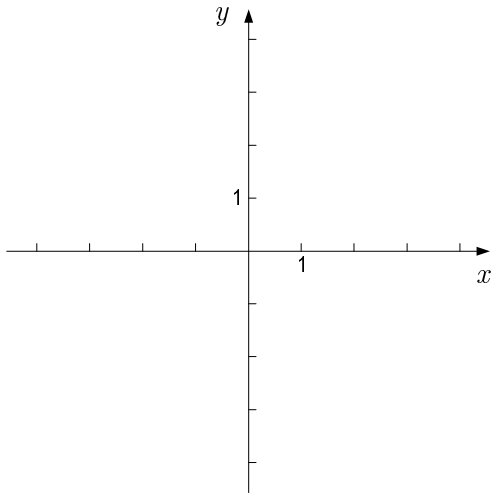

Funkcija f je dana s predpisom $f(x) = \begin{cases} 1; & x \leq 1 \\ x; & x > 1 \end{cases}$. Narišite graf in izračunajte ploščino lika med grafom in abscisno osjo na intervalu $[0, 2]$.

Az f függvény az $f(x) = \begin{cases} 1; & x \leq 1 \\ x; & x > 1 \end{cases}$ szabállyal van megadva. Rajzolja meg a grafikonját, és számítsa ki annak a síkidomnak a területét, amelyet a grafikon és a $[0, 2]$ intervallumon levő abszcisszatengely határol!

(8 točk/pont)

11. Dana sta vektorja $\vec{a} = (2, -1, 3)$ in $\vec{b} = (1, -2, 5)$. Izračunajte njun skalarni produkt. Izračunajte vektor $\vec{x} = 2\vec{a} - \vec{b}$. Izračunajte točno vrednost dolžine vektorja $\vec{x}$.

Adottak az $\vec{a} = (2, -1, 3)$ és a $\vec{b} = (1, -2, 5)$ vektorok. Számítsa ki a skaláris szorzatukat! Határozza meg az $\vec{x} = 2\vec{a} - \vec{b}$ vektort! Számítsa ki az $\vec{x}$ vektor hosszának a pontos értékét!

(6 točk/pont)

12. Kvadratna funkcija ima vodilni koeficient $a = 1$, eno od ničel $x_1 = 3$ in ekstremno vrednost za $x = 1$. Zapišite to funkcijo.

A másodfokú függvény másodrendű a koeficiense (együtthatója) $a = 1$, az egyik gyöke $x_1 = 3$, és az extrémuma az $x = 1$ értéknél van. Írja fel ezt a függvényt!

(7 točk/pont)

PRAZNA STRAN
ÜRES OLDAL

PRAZNA STRAN
ÜRES OLDAL

PRAZNA STRAN
ÜRES OLDAL